4. Conta as figuras com a mesma forma e regista as quantidades.

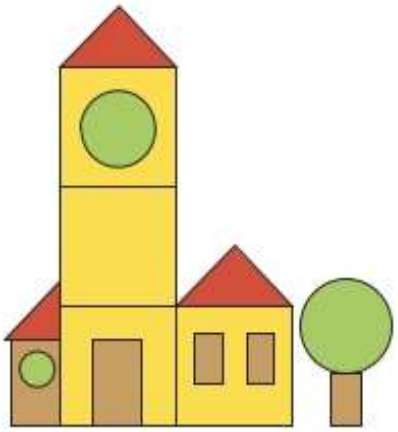

A

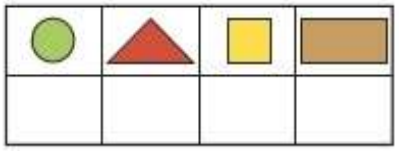

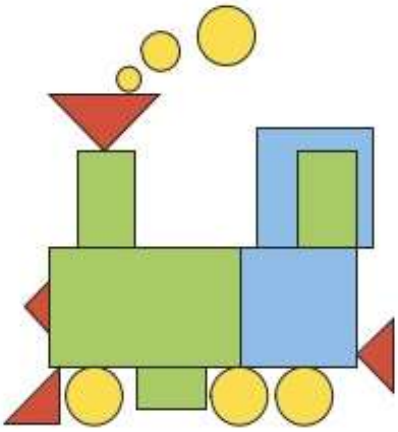

B

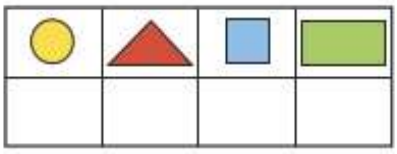

- Assinala com **X** as opções que tornam as frases verdadeiras.

A figura que tem mais △ é a figura
- A ☐
- B ☐

A figura que tem mais ○ é a figura
- A ☐
- B ☐

A figura que tem mais ▭ é a figura
- A ☐
- B ☐

2.

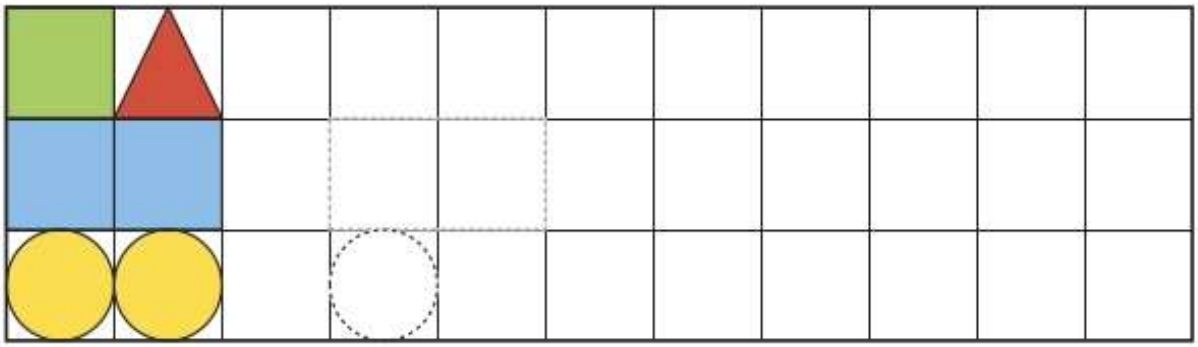

Completa o padrão.